ชื่อ.....รหัส.....

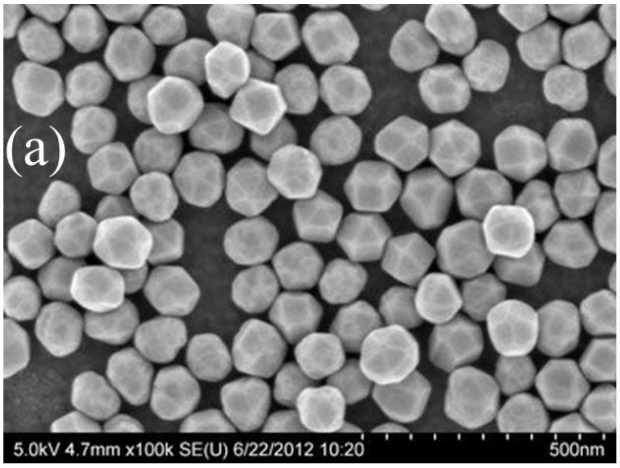

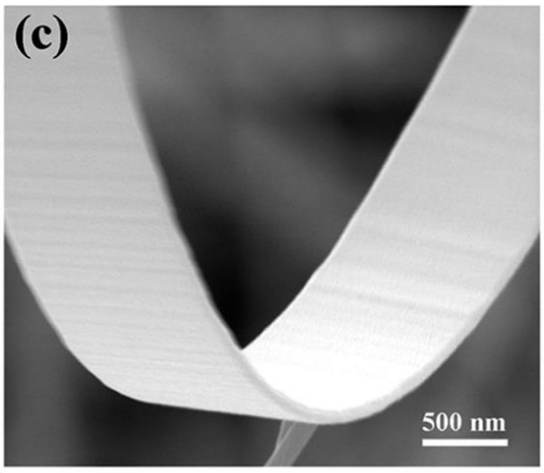

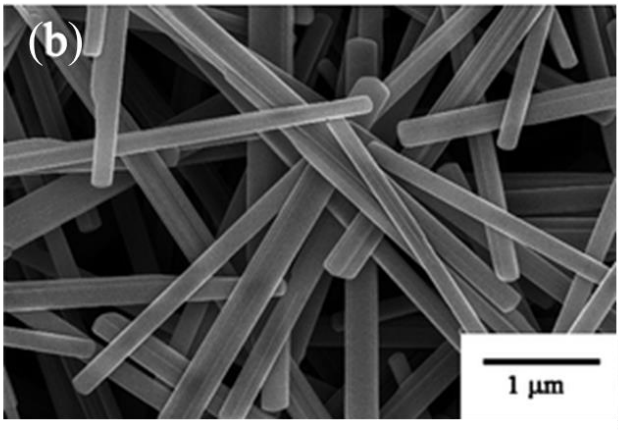

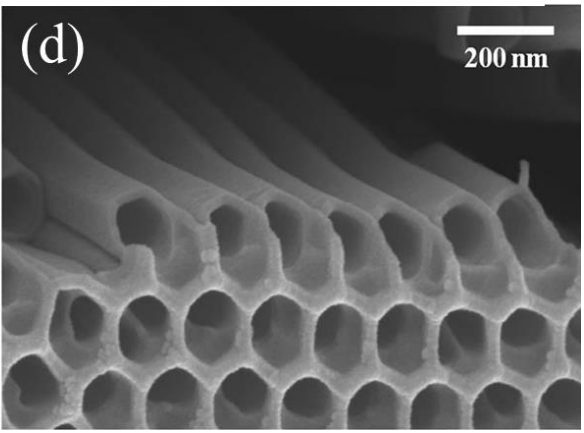

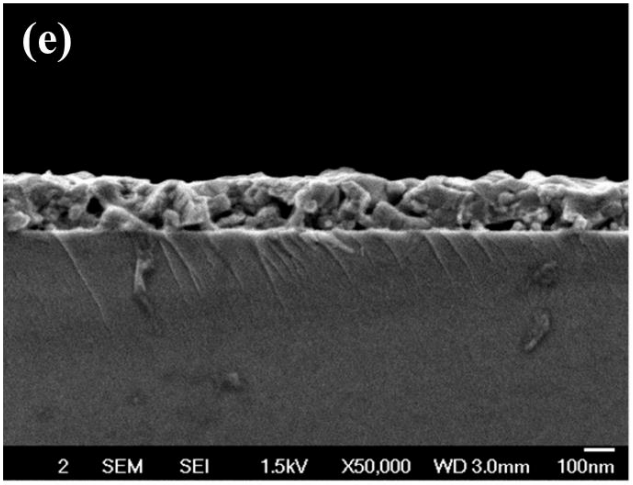

จากรูป SEM (a), (b), (c), (d) และ (e) จงบอกขนาดของโครงสร้างนาโนในแบบต่าง ๆ กันให้ชัดเจน

(a).....

(b).....

(c).....

(d).....

(e).....